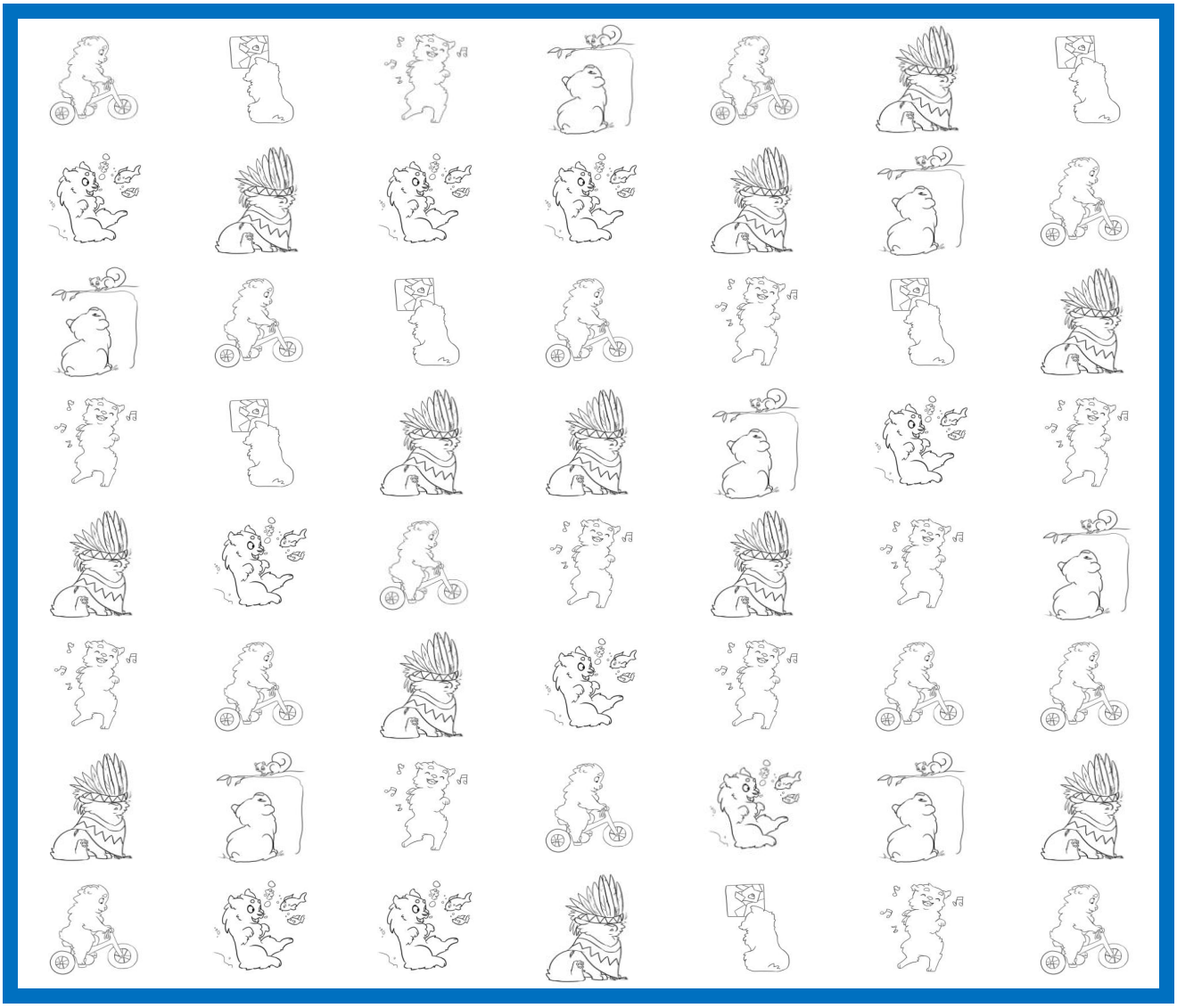

Kan du tælle hvor mange af hver figur?

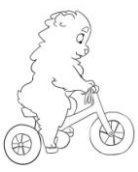	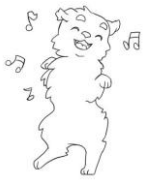	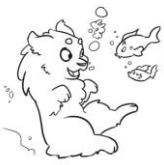	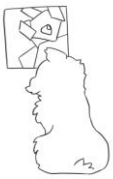	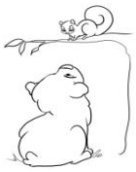	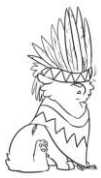

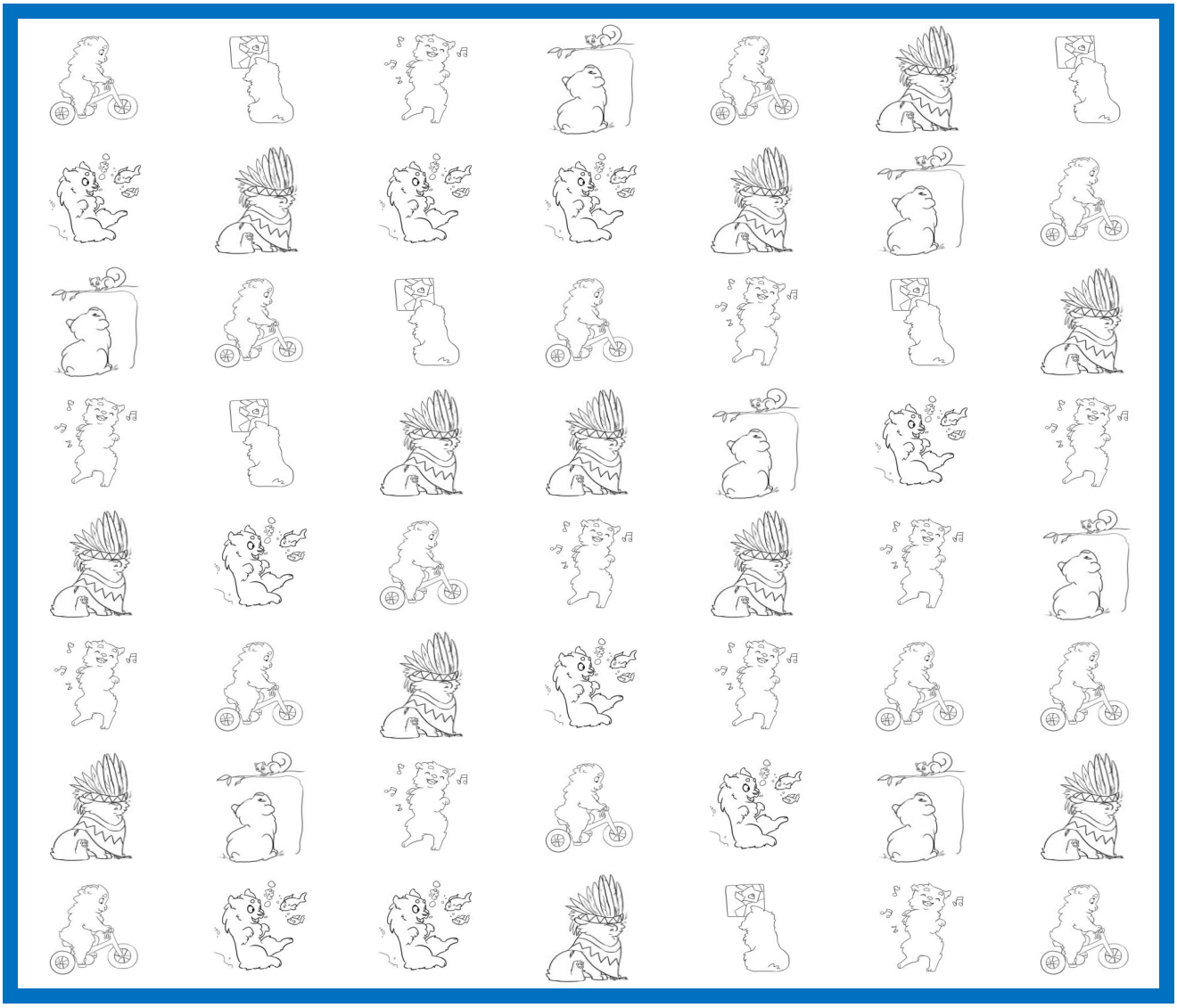

Kan du tælle hvor mange af hver figur? Løsning

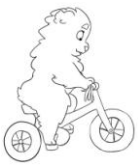	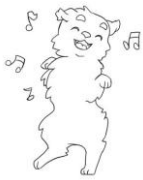	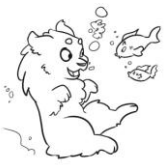	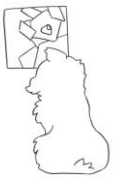	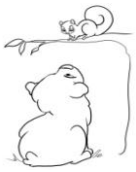	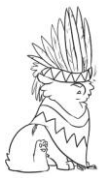
12	10	9	6	7	12