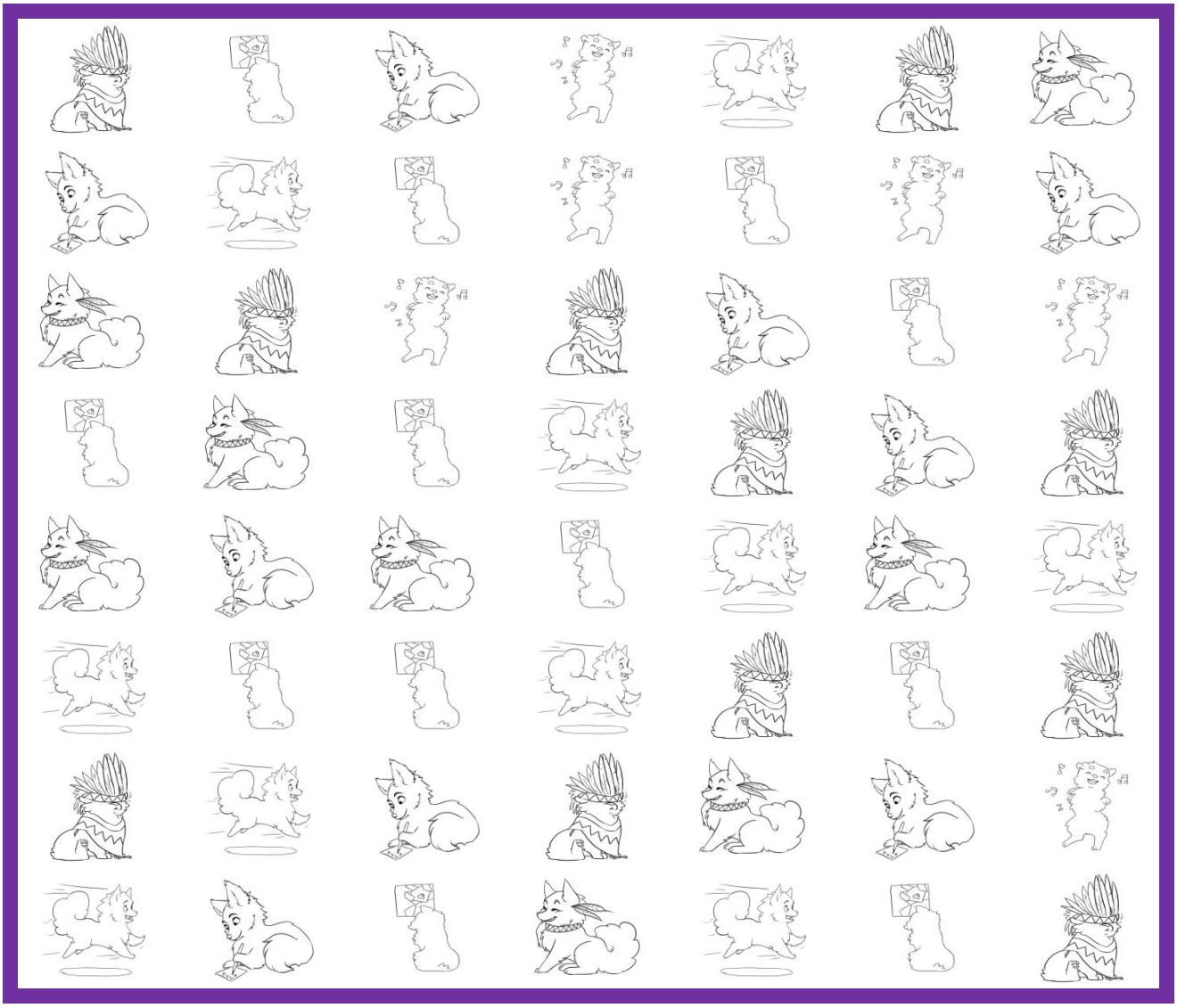

Kan du tælle hvor mange af hver figur?

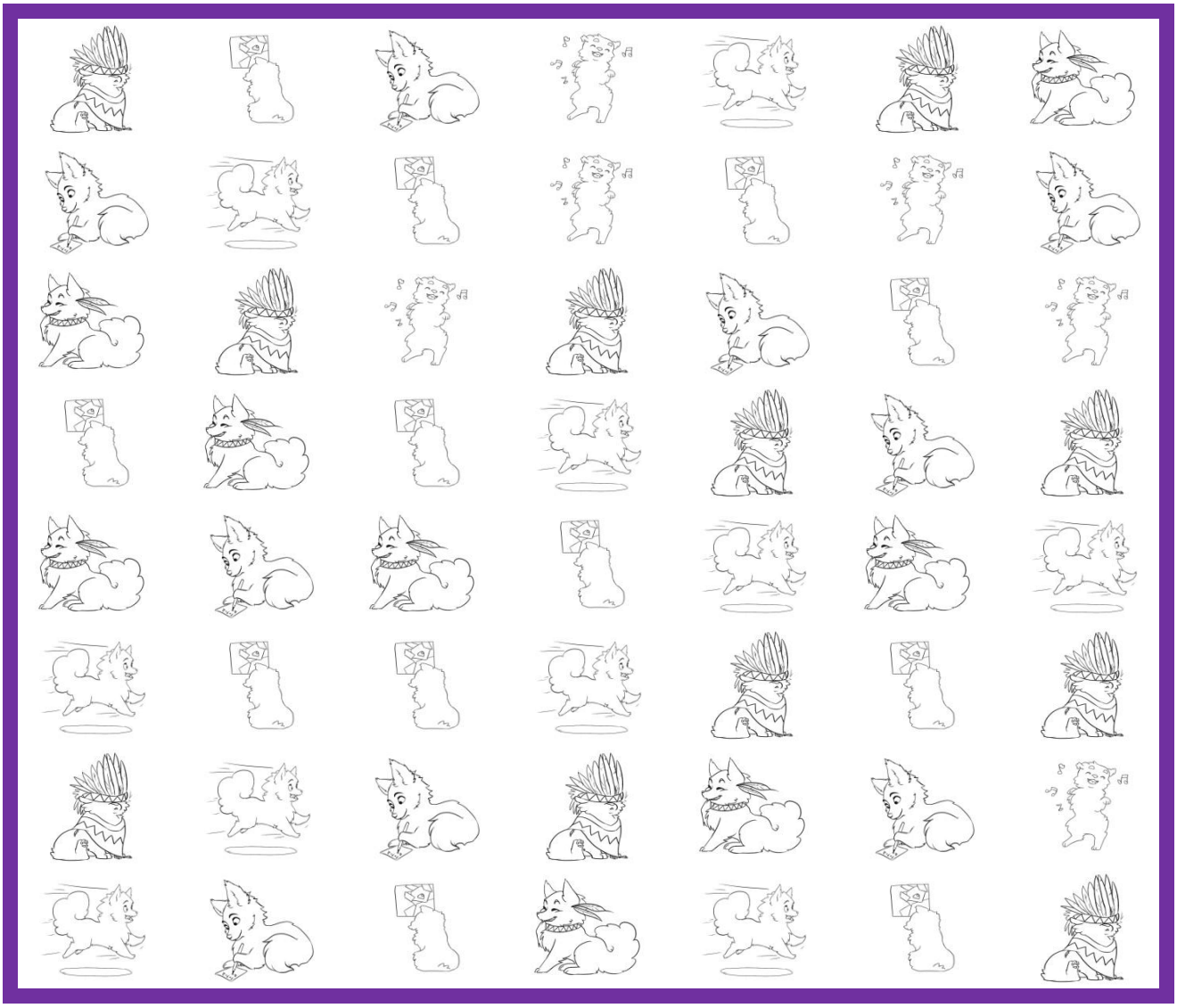

Kan du tælle hvor mange af hver figur? Løsning

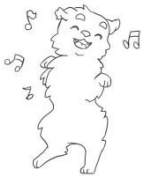	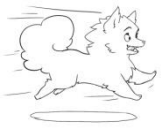	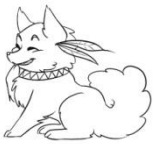	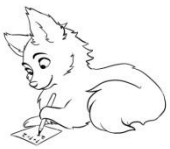	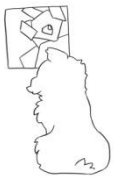	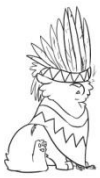
6	10	8	9	12	11