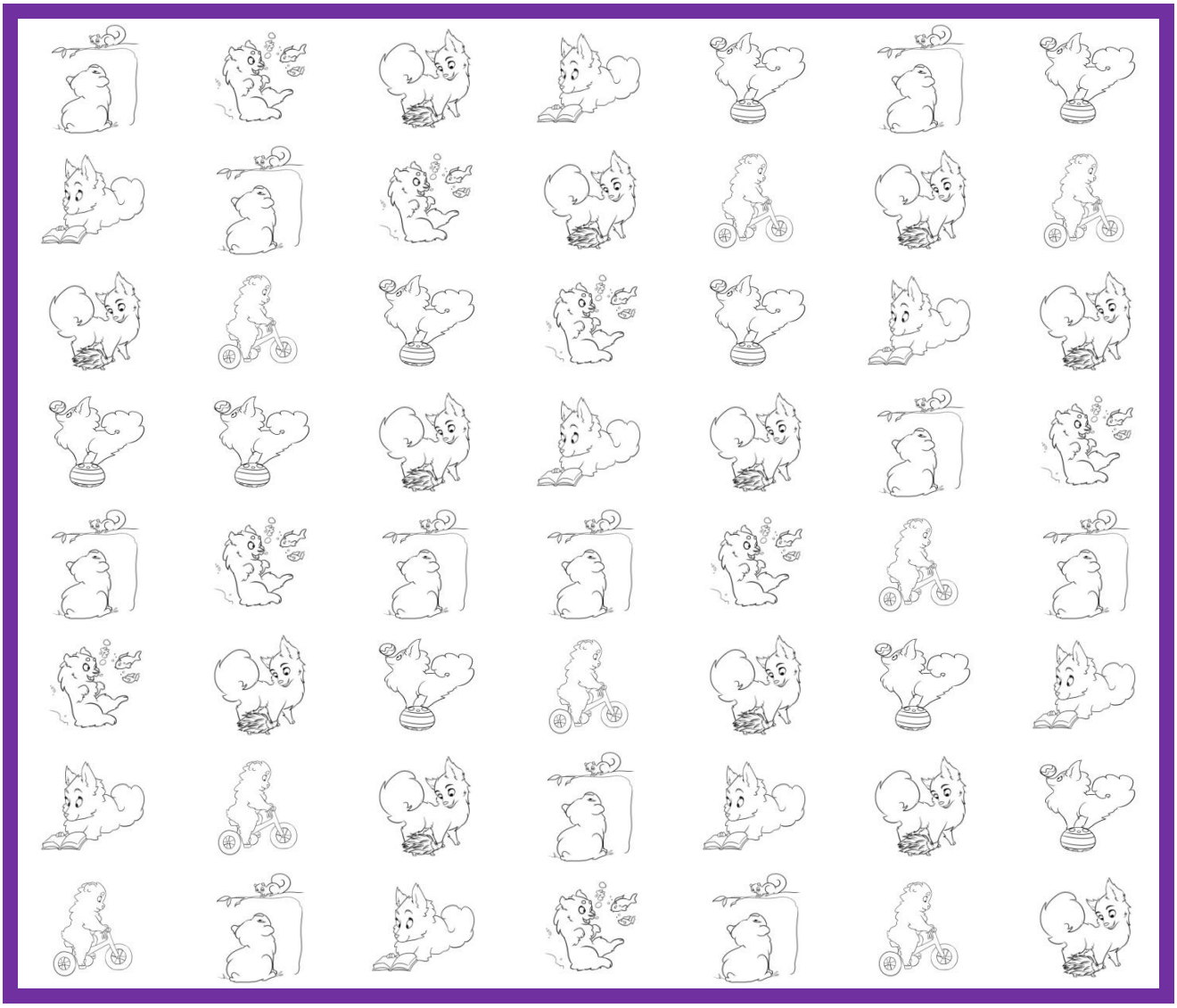

Kan du tælle hvor mange af hver figur?

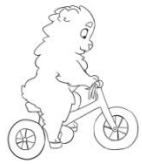	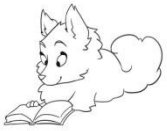	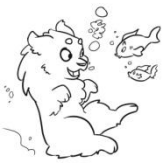	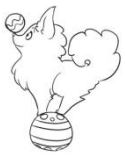	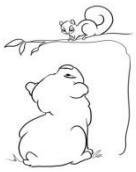	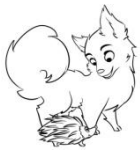

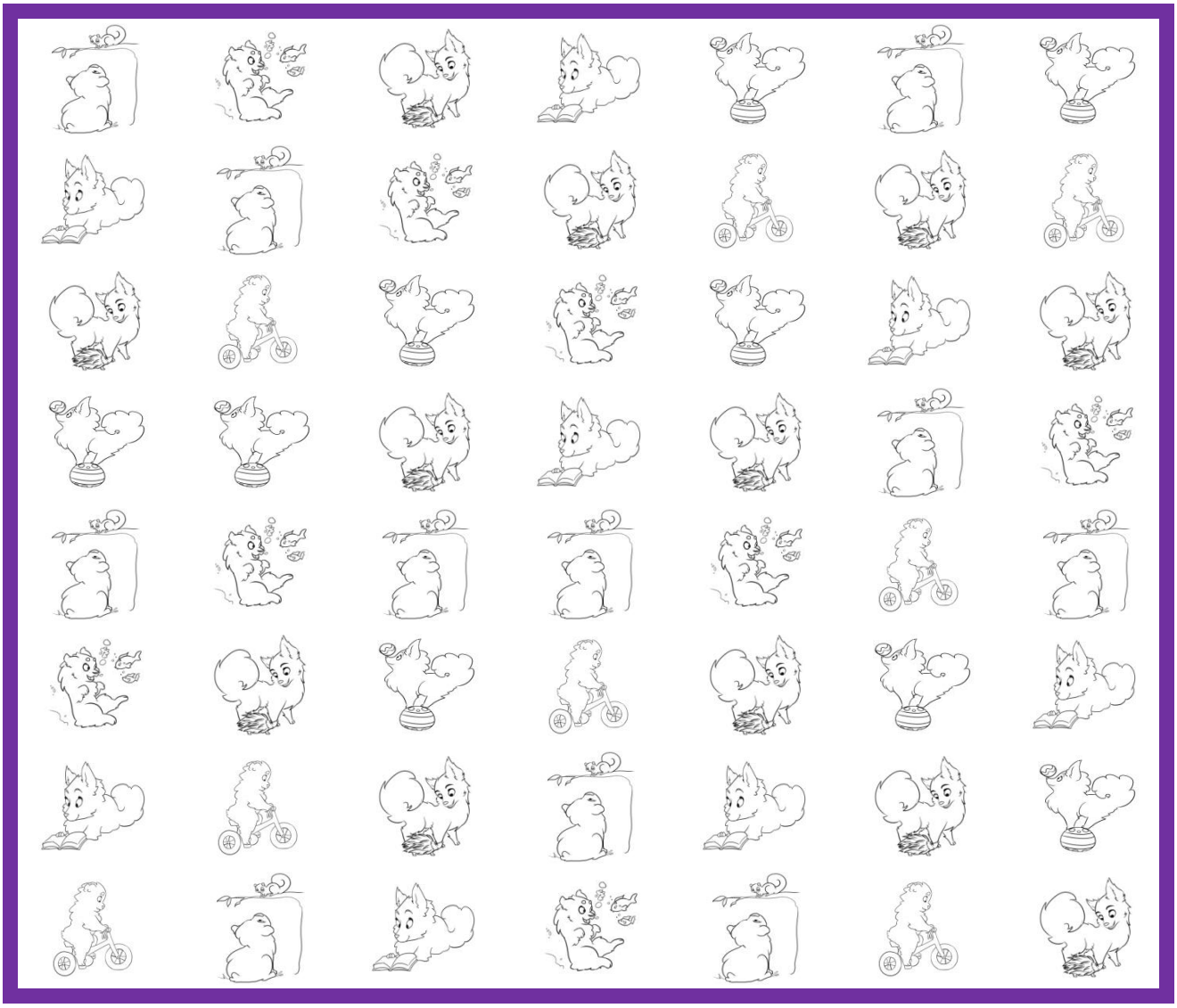

Kan du tælle hvor mange af hver figur? Løsning

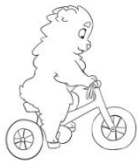	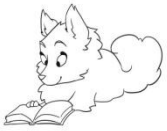	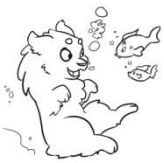	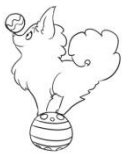	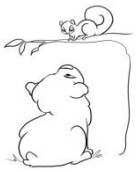	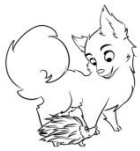
8	8	8	9	11	12