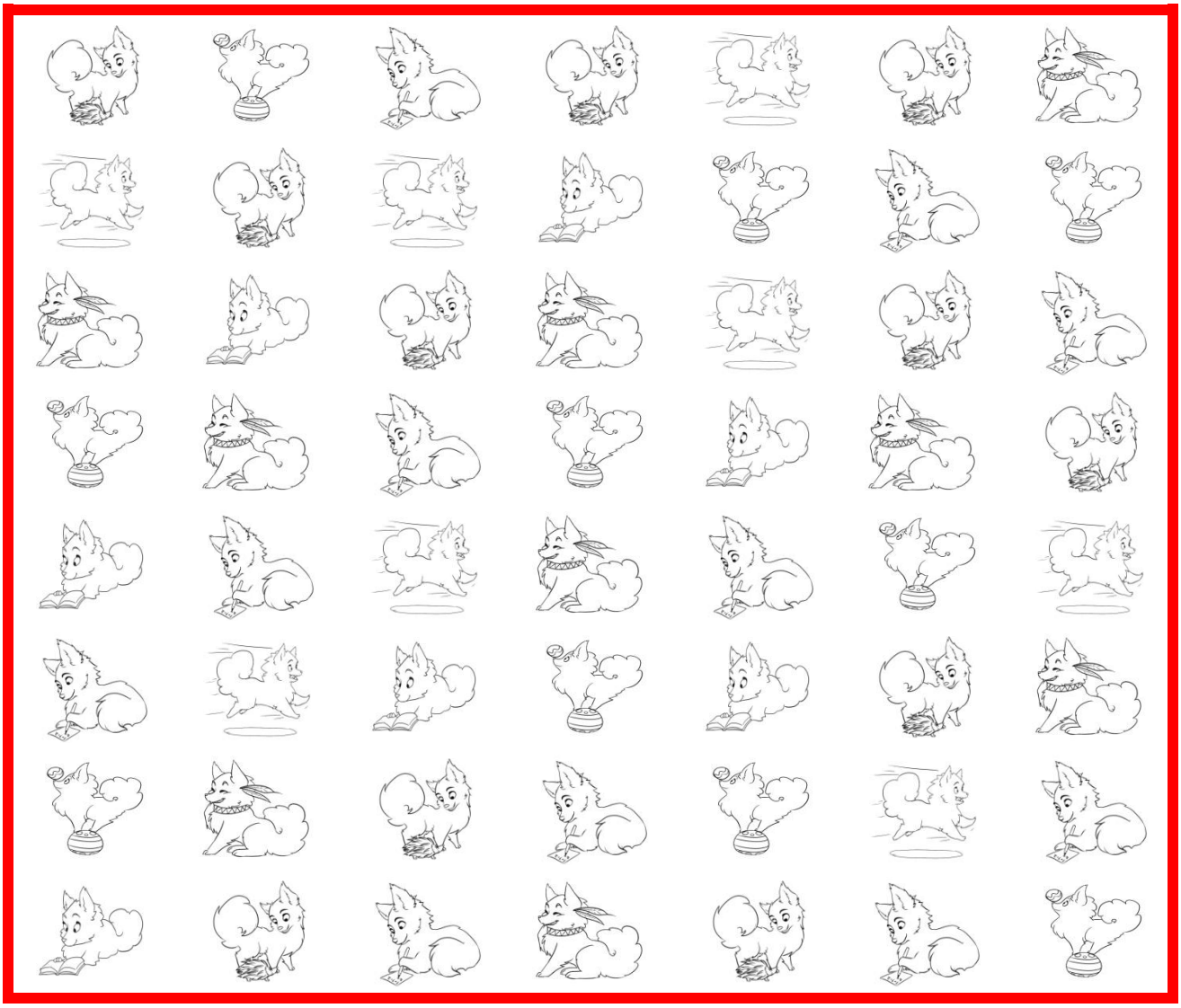

Kan du tælle hvor mange af hver figur?

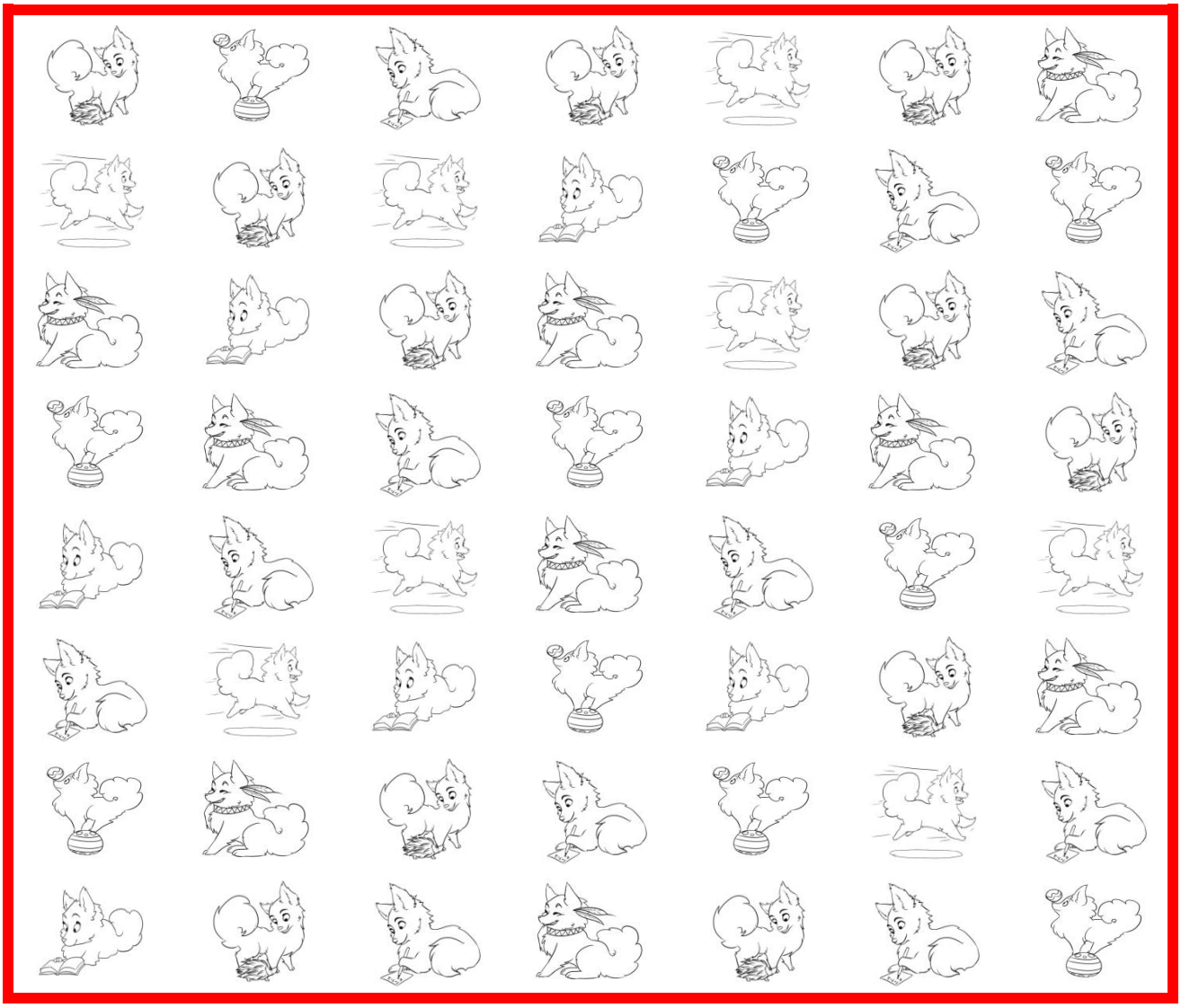

Kan du tælle hvor mange af hver figur? Løsning

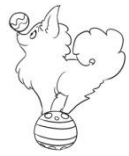	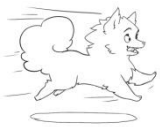	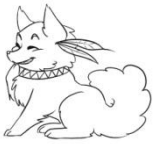	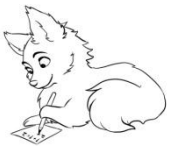	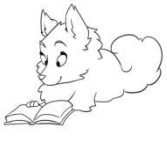	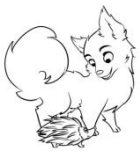
10	8	9	11	7	11