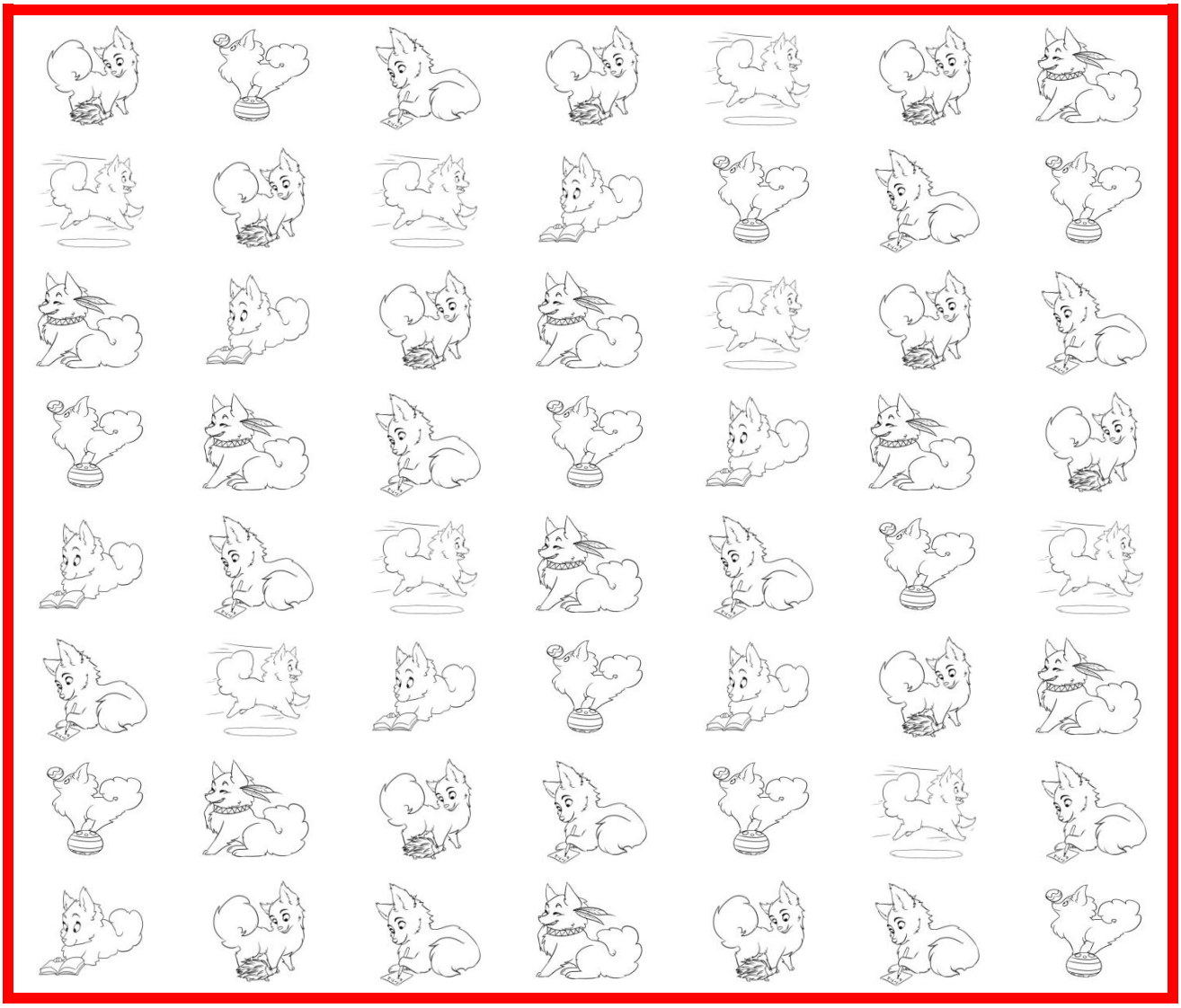

Kan du tælle hvor mange af hver figur?

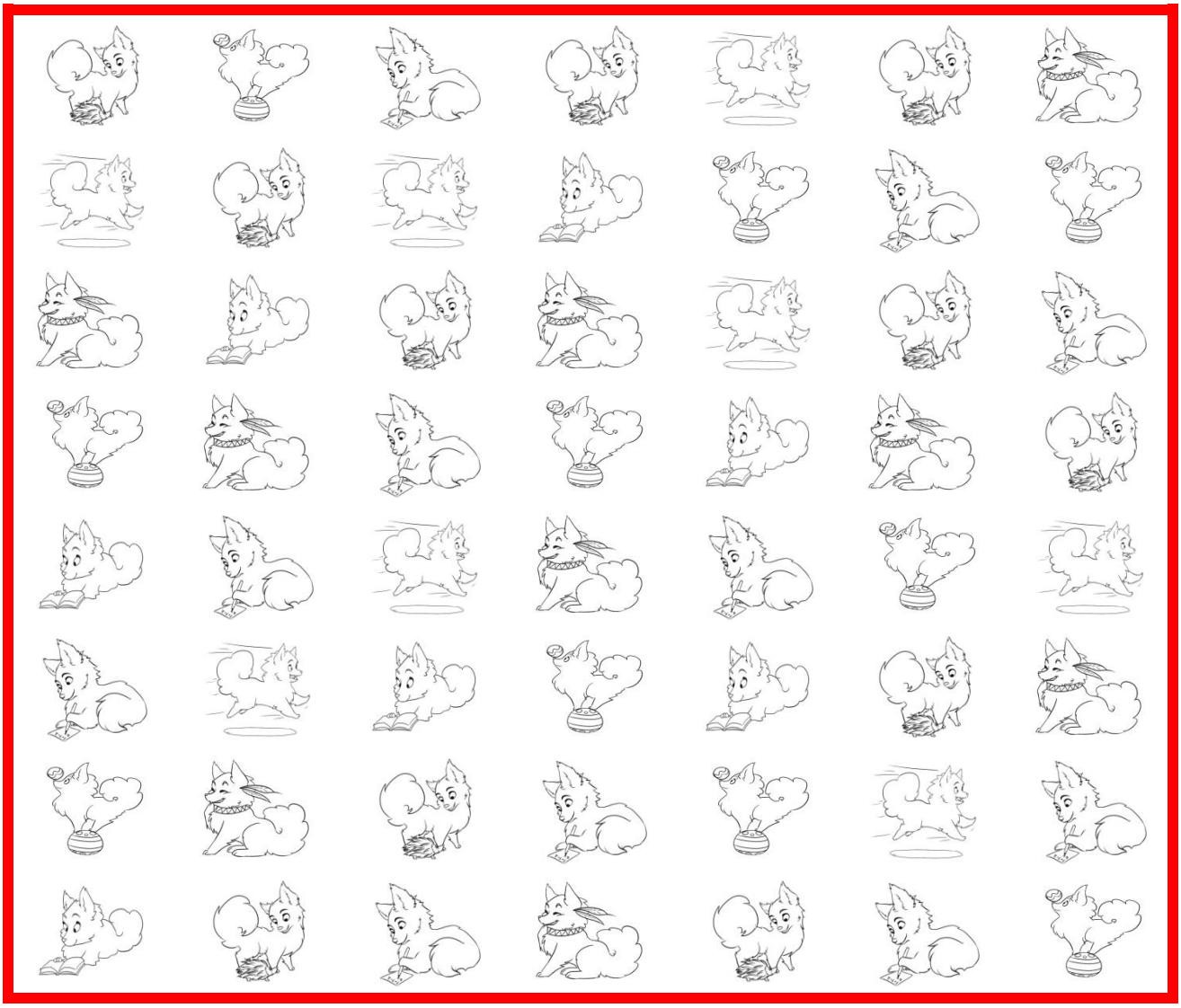

Kan du tælle hvor mange af hver figur? Løsning

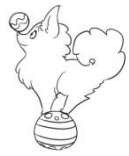	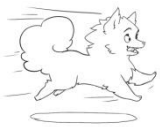	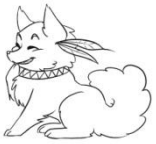	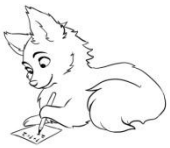	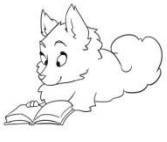	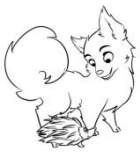
10	8	9	11	7	11

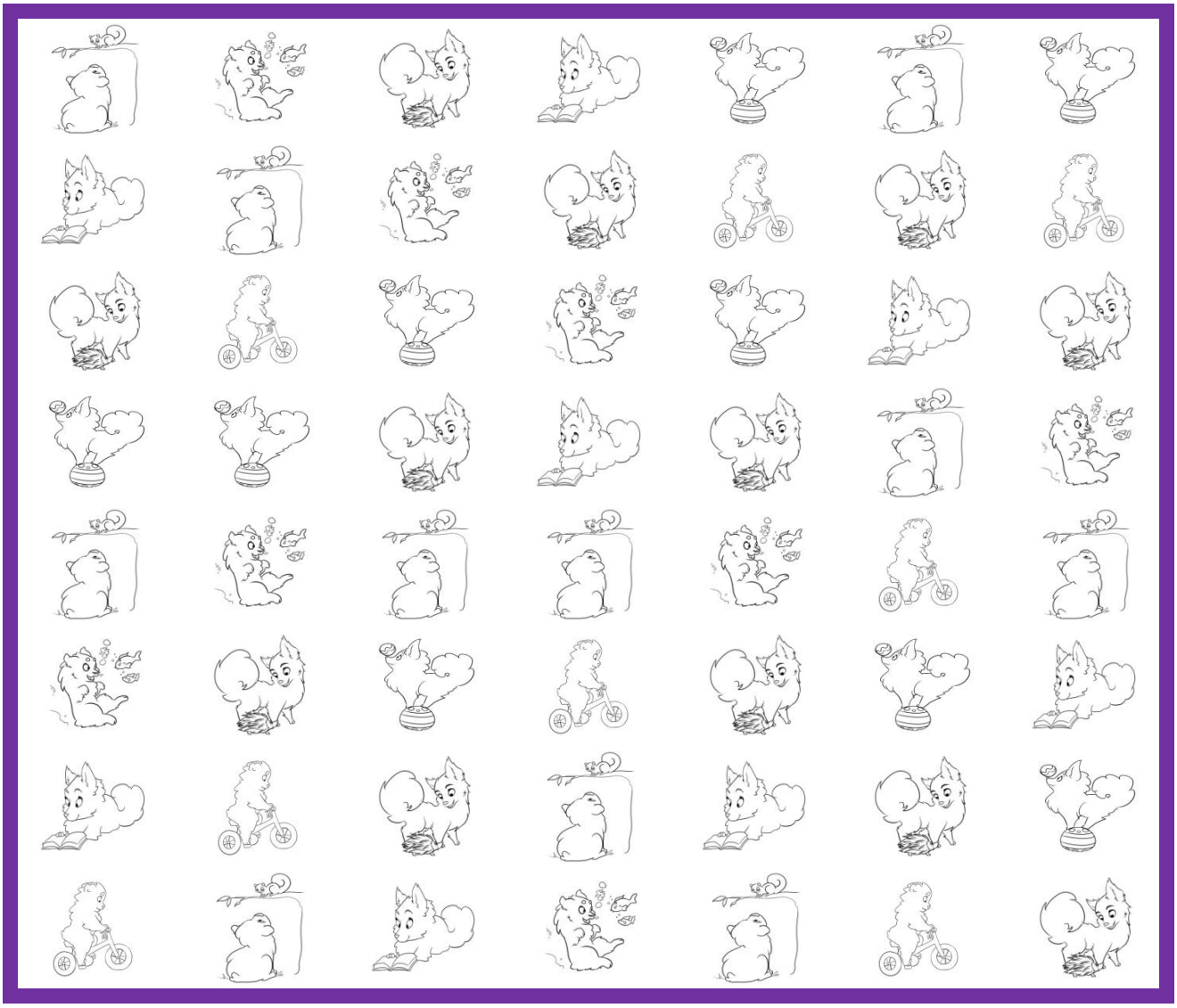

Kan du tælle hvor mange af hver figur?

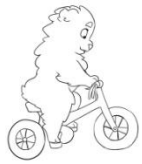	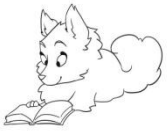	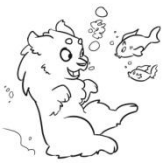	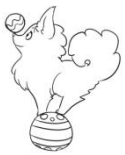	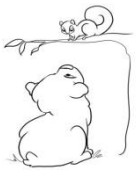	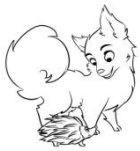

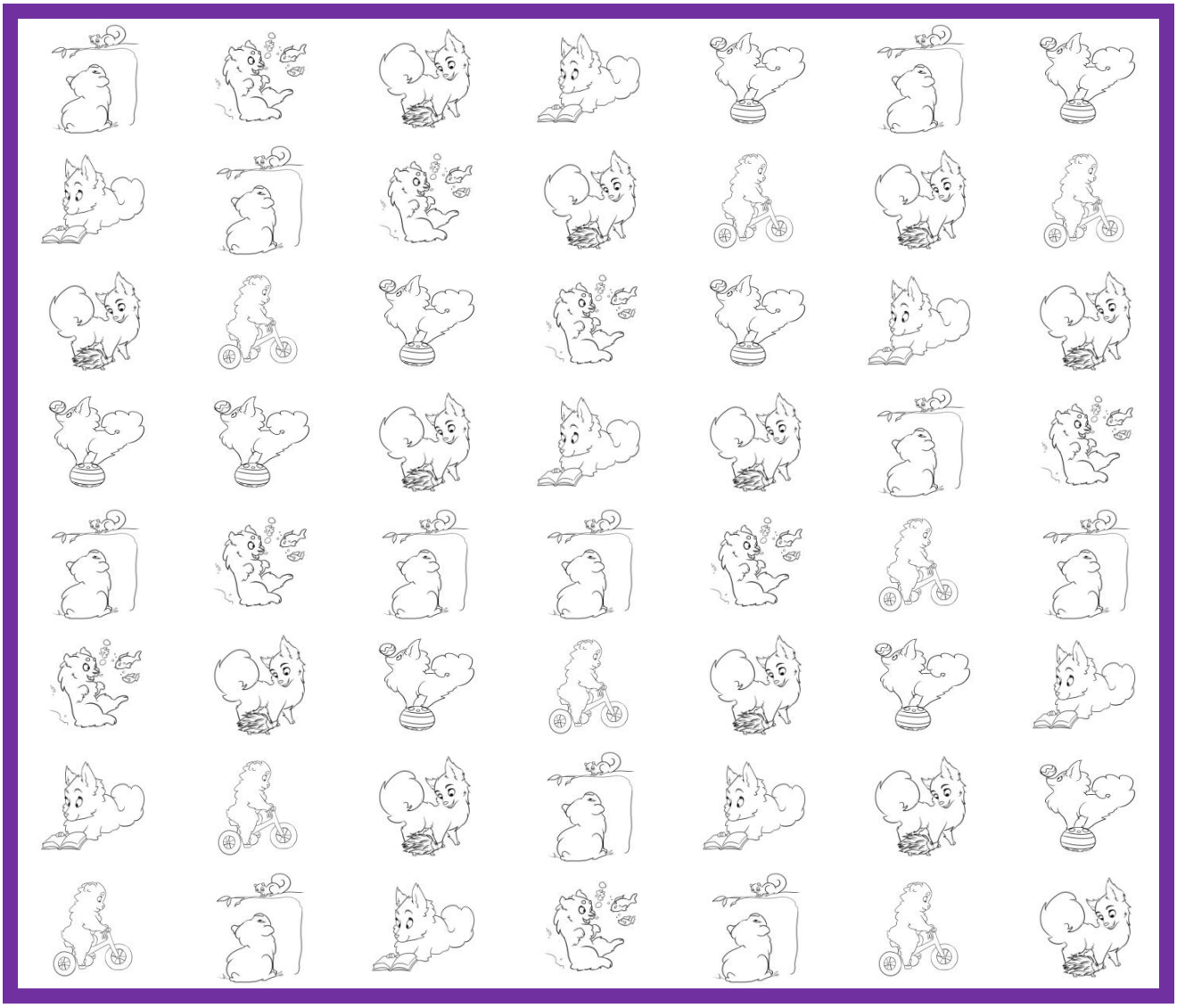

Kan du tælle hvor mange af hver figur? Løsning

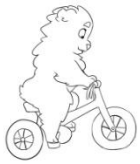	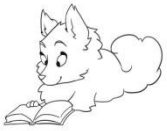	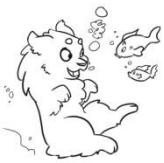	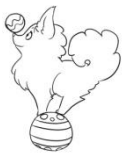	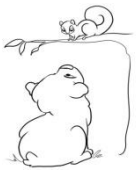	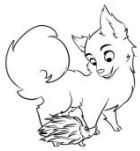
8	8	8	9	11	12

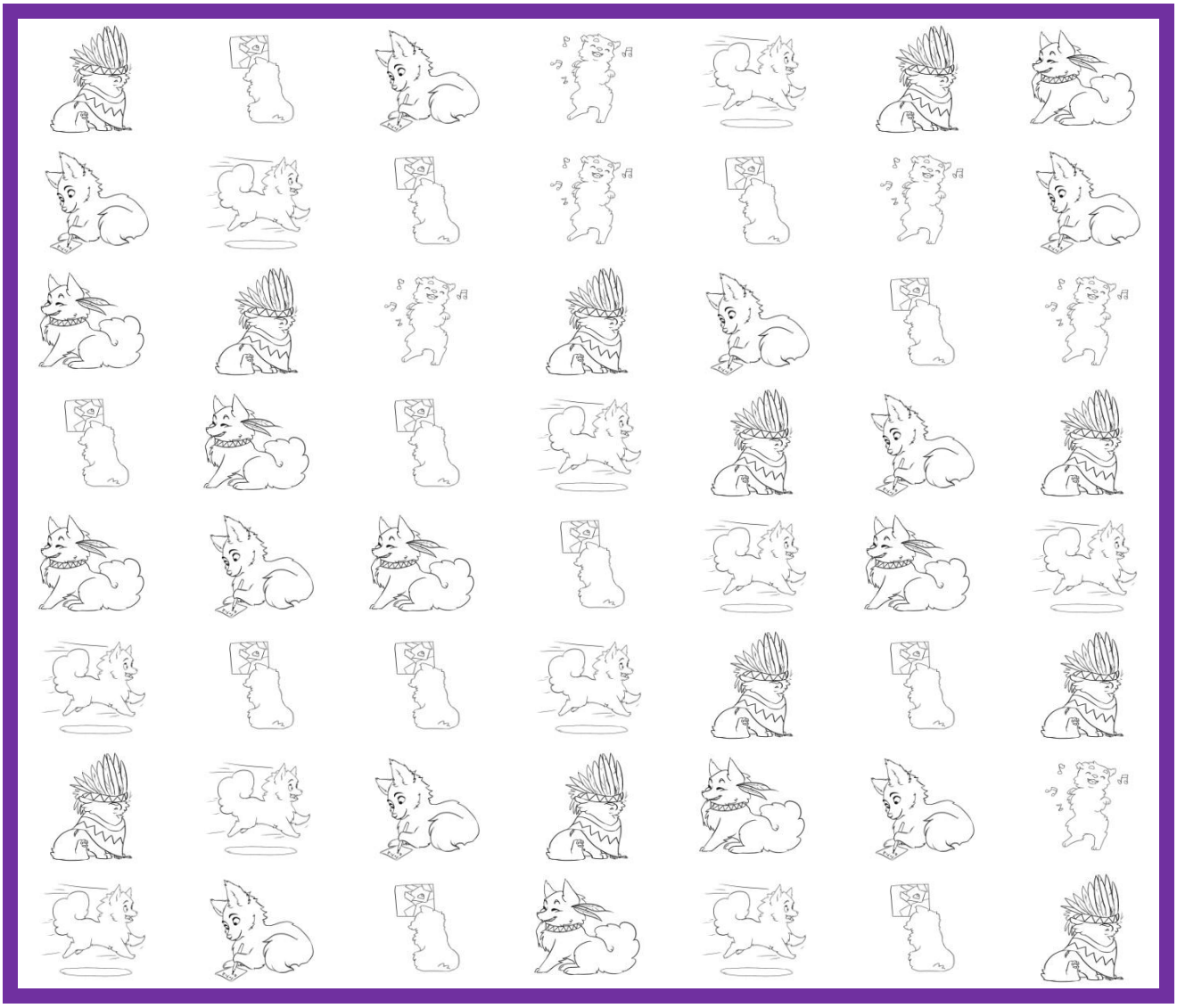

Kan du tælle hvor mange af hver figur?

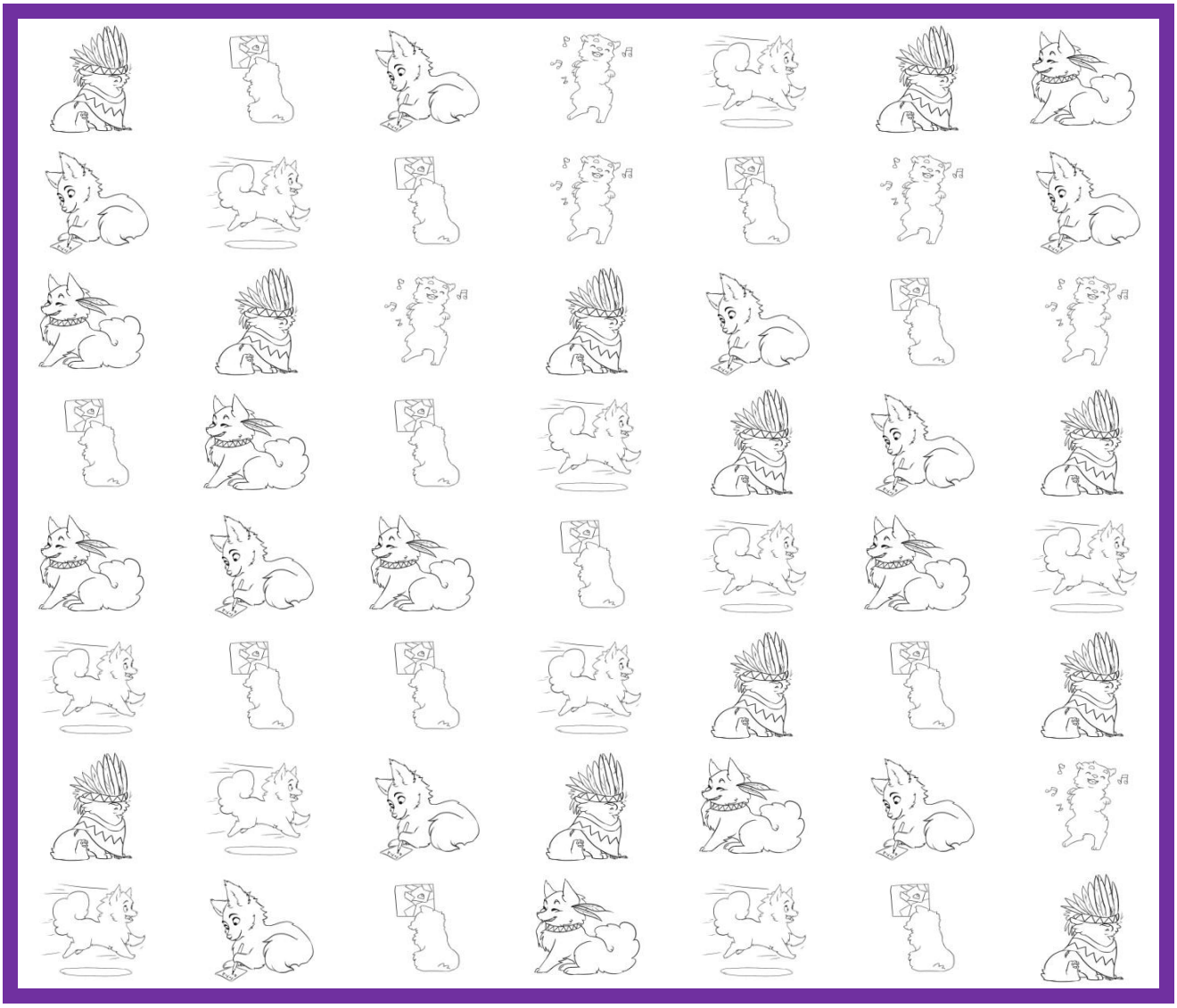

Kan du tælle hvor mange af hver figur? Løsning

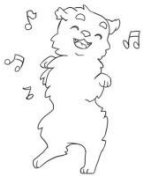	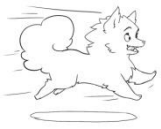	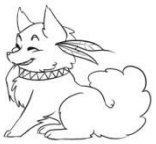	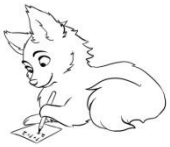	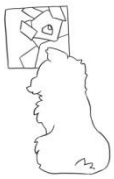	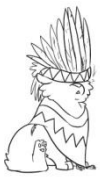
6	10	8	9	12	11

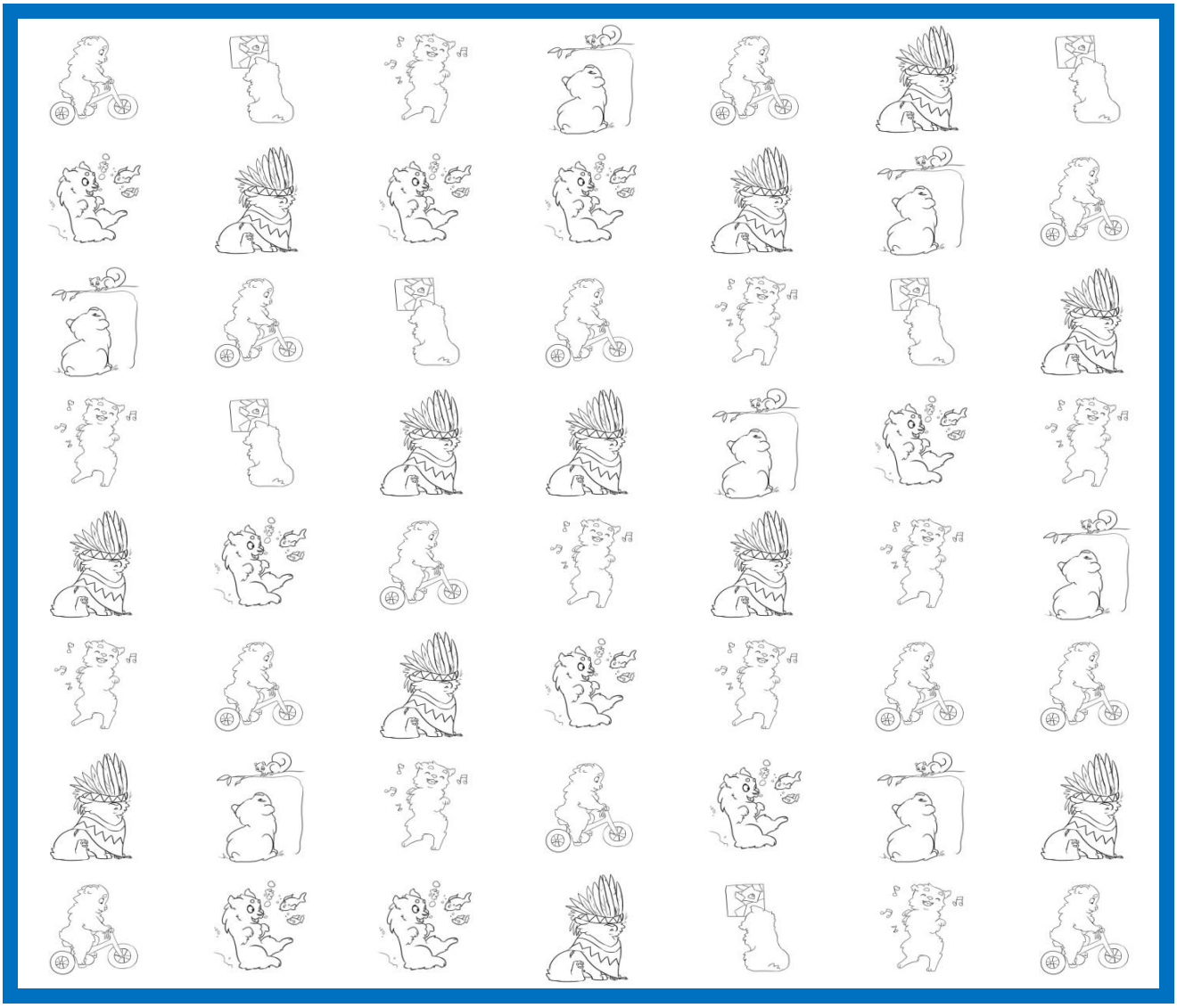

Kan du tælle hvor mange af hver figur?

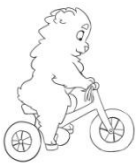	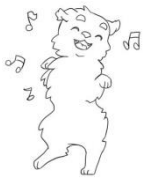	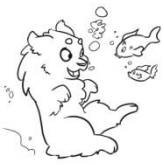	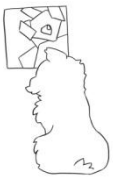	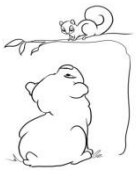	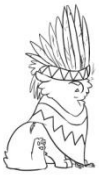

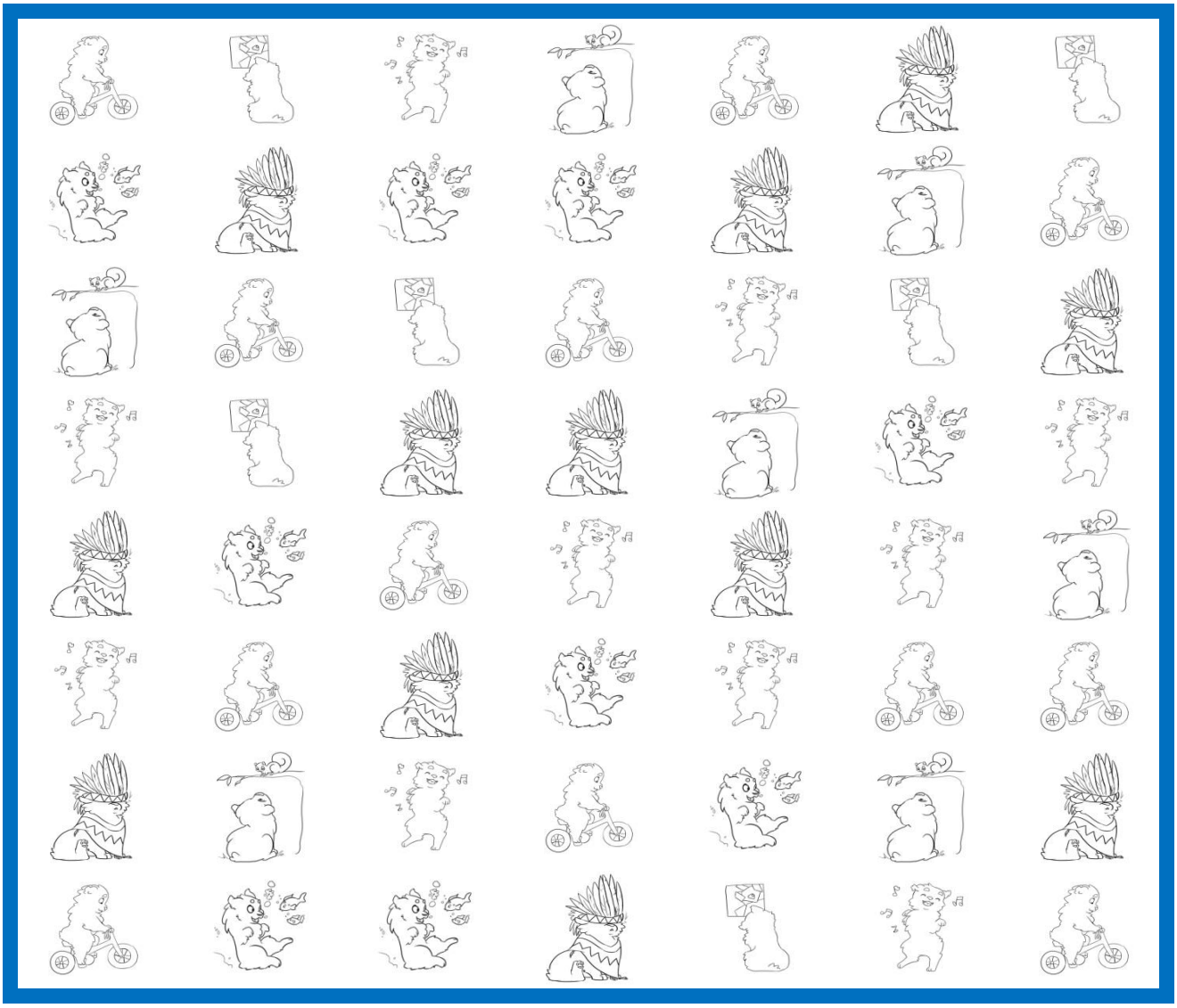

Kan du tælle hvor mange af hver figur? Løsning

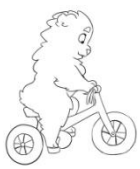	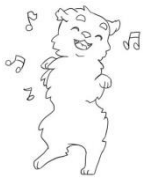	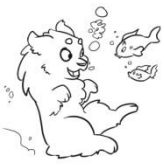	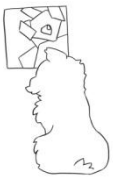	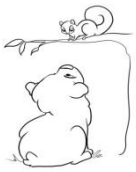	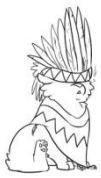
12	10	9	6	7	12