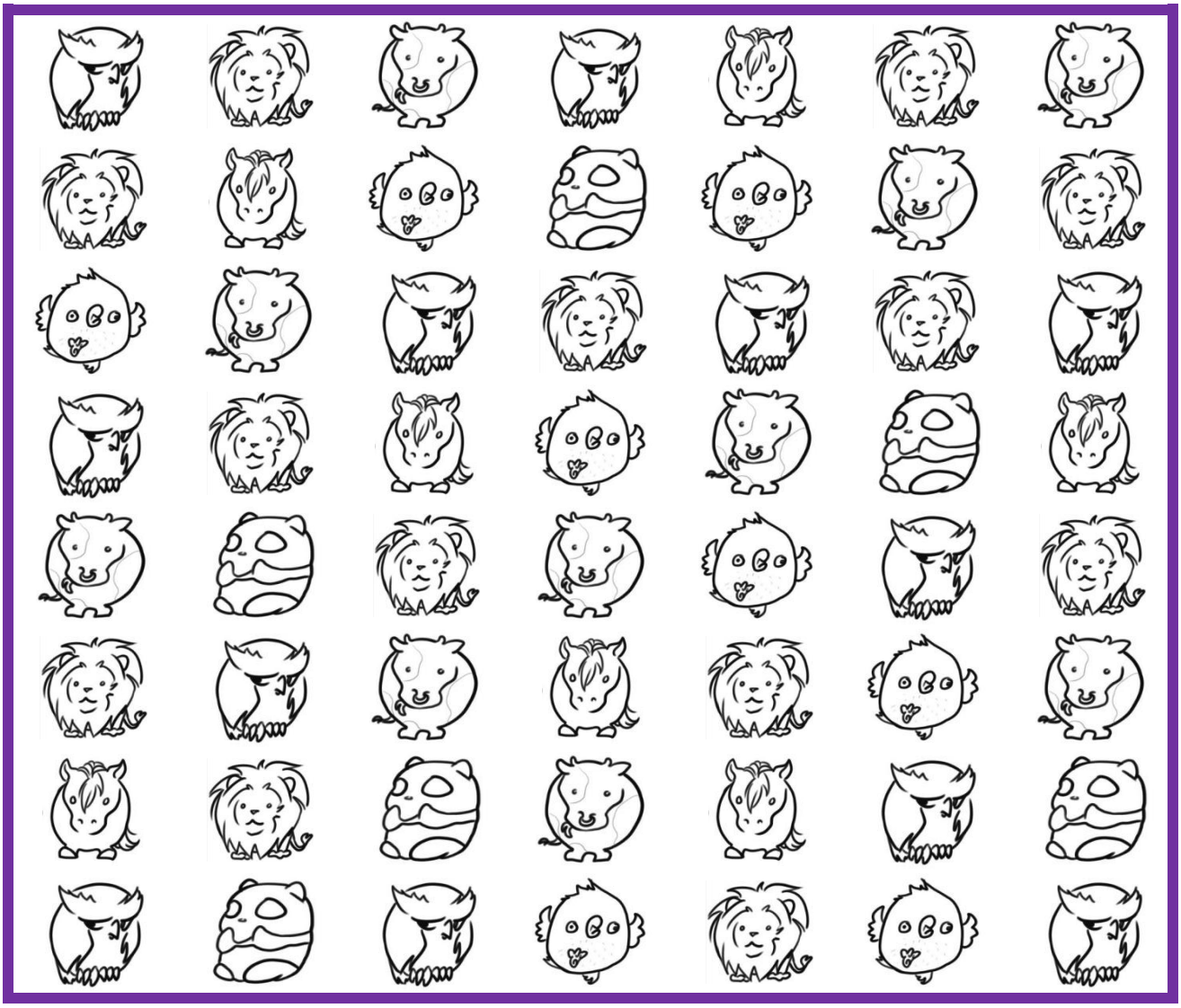

Kan du tælle hvor mange af hver figur?

| | | | | | |
|---|---|---|---|---|---|
| 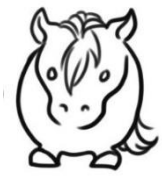 | 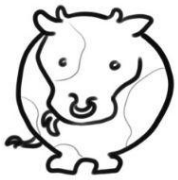 | 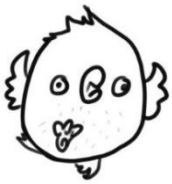 | 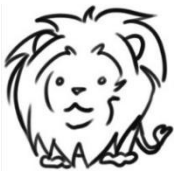 | 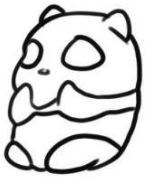 | 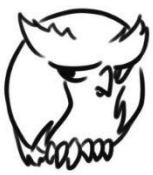 |
| | | | | | |

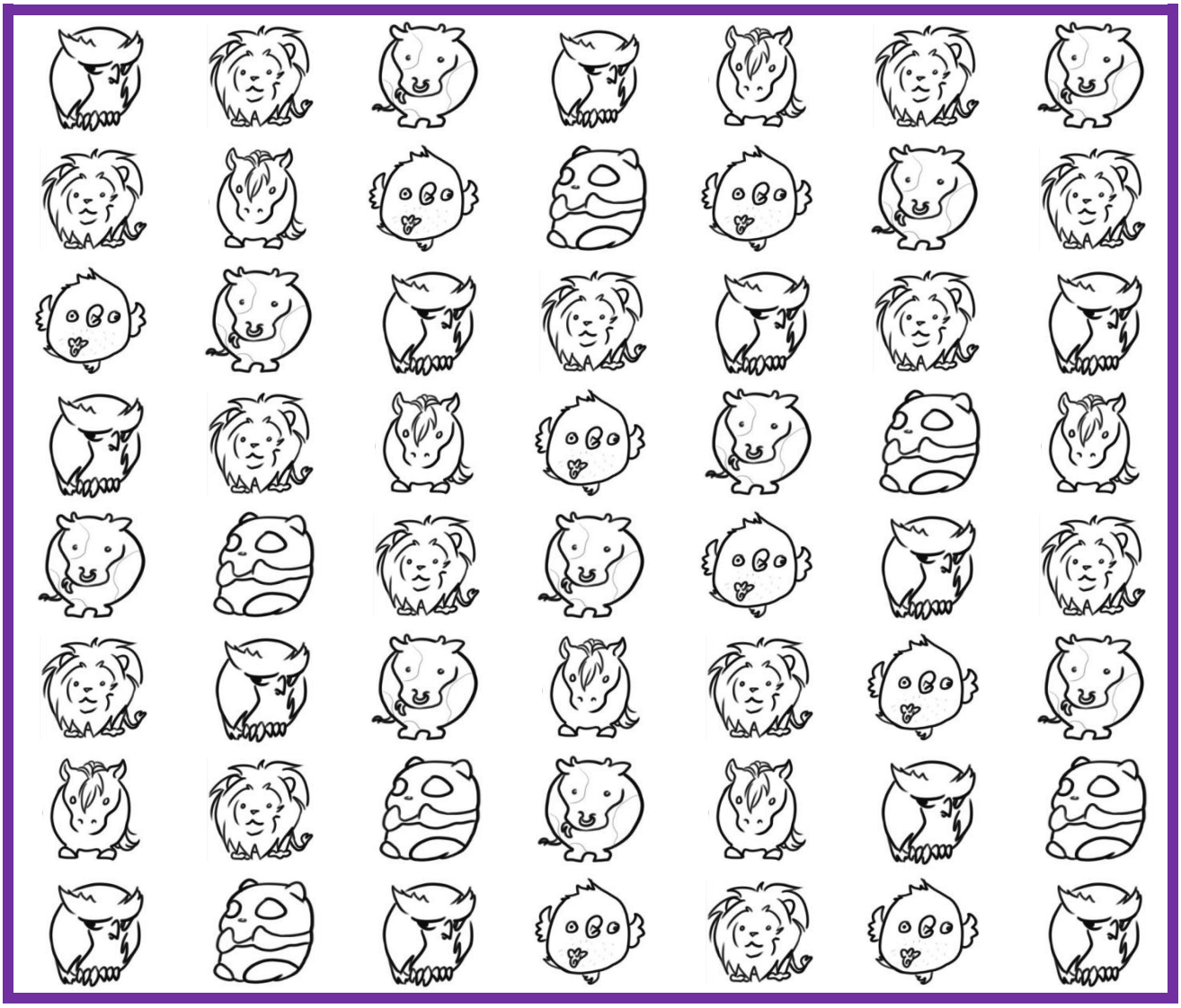

Kan du tælle hvor mange af hver figur?

| | | | | | |
|---|---|---|---|---|---|
| 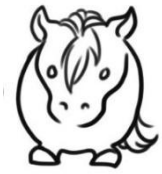 | 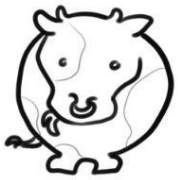 | 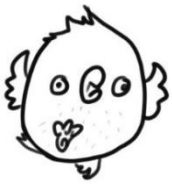 | 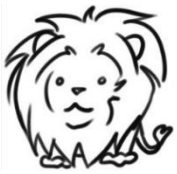 | 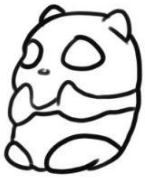 | 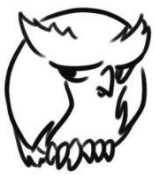 |
| 7 | 10 | 8 | 13 | 6 | 12 |