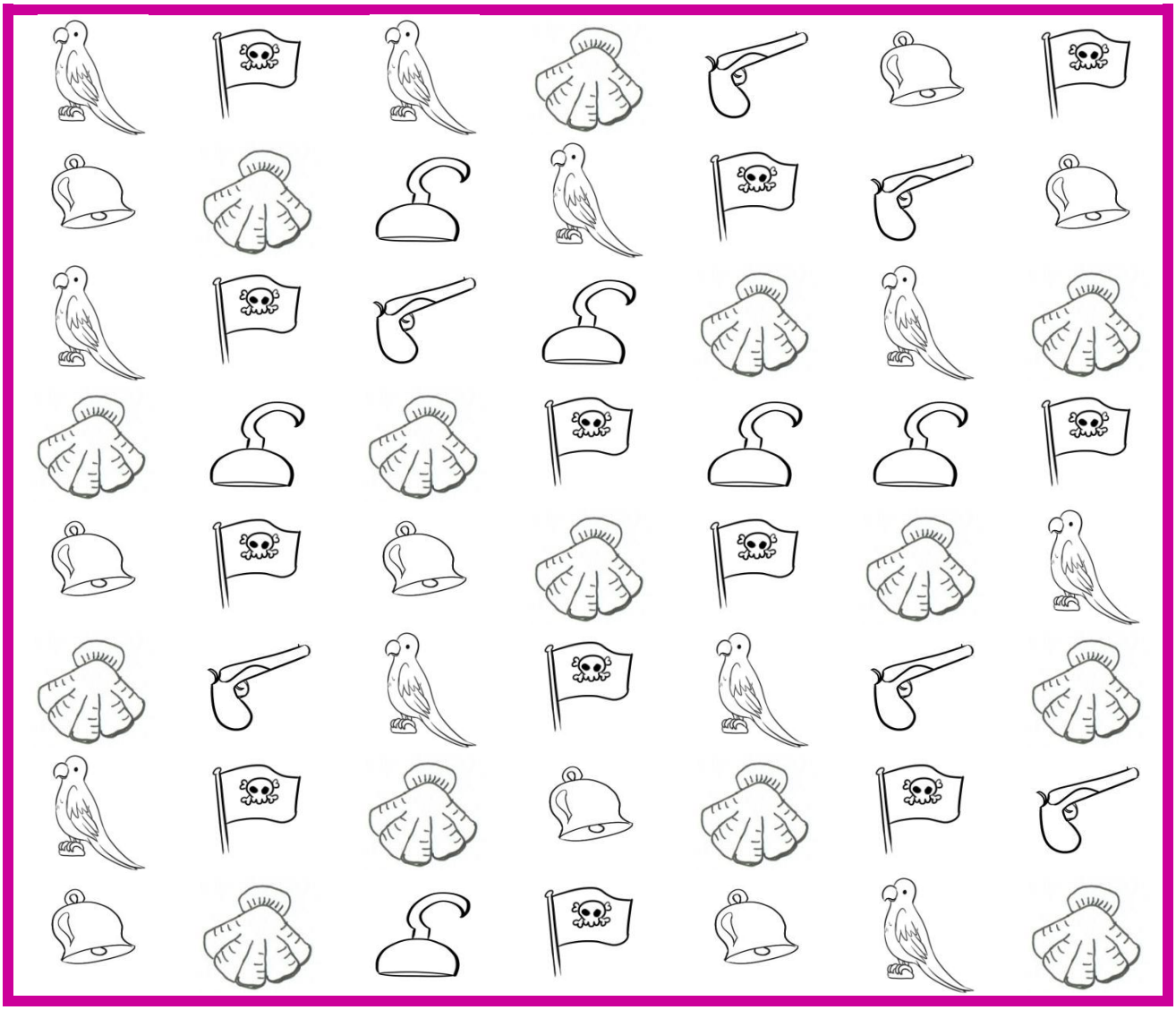

Kan du tælle hvor mange af hver figur?

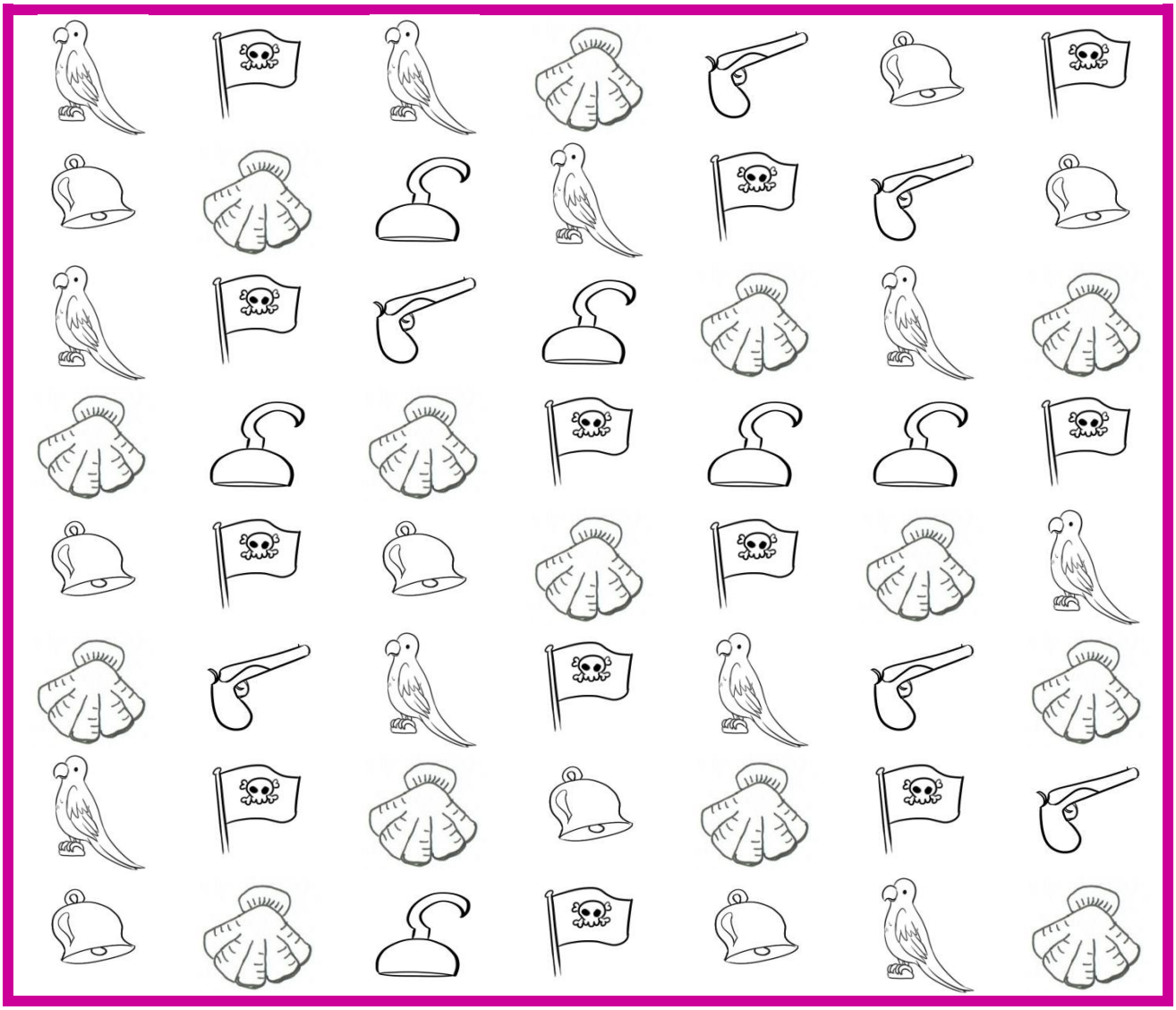

Kan du tælle hvor mange af hver figur?

6	8	12	10	6	14