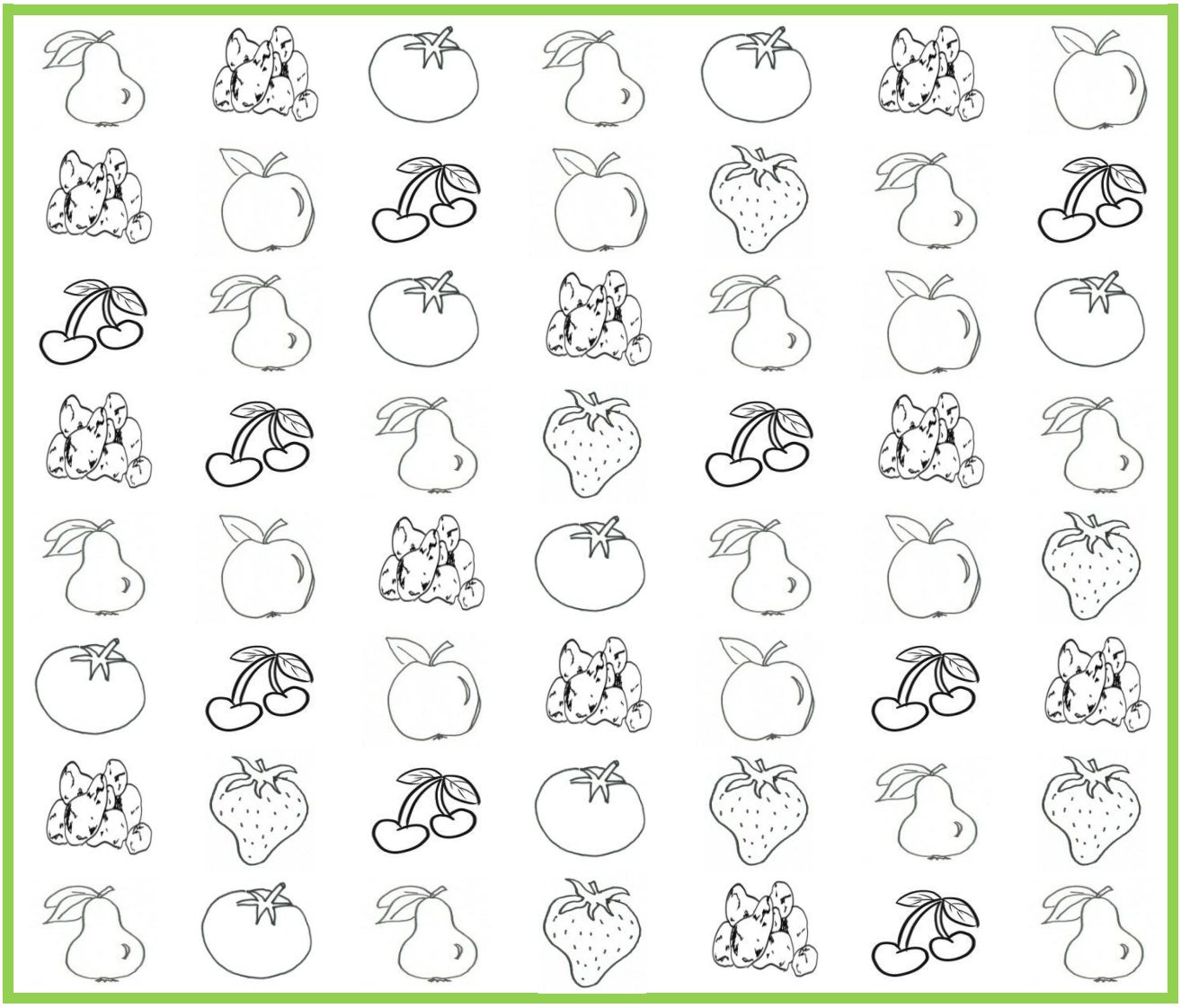

Kan du tælle hvor mange af hver figur?

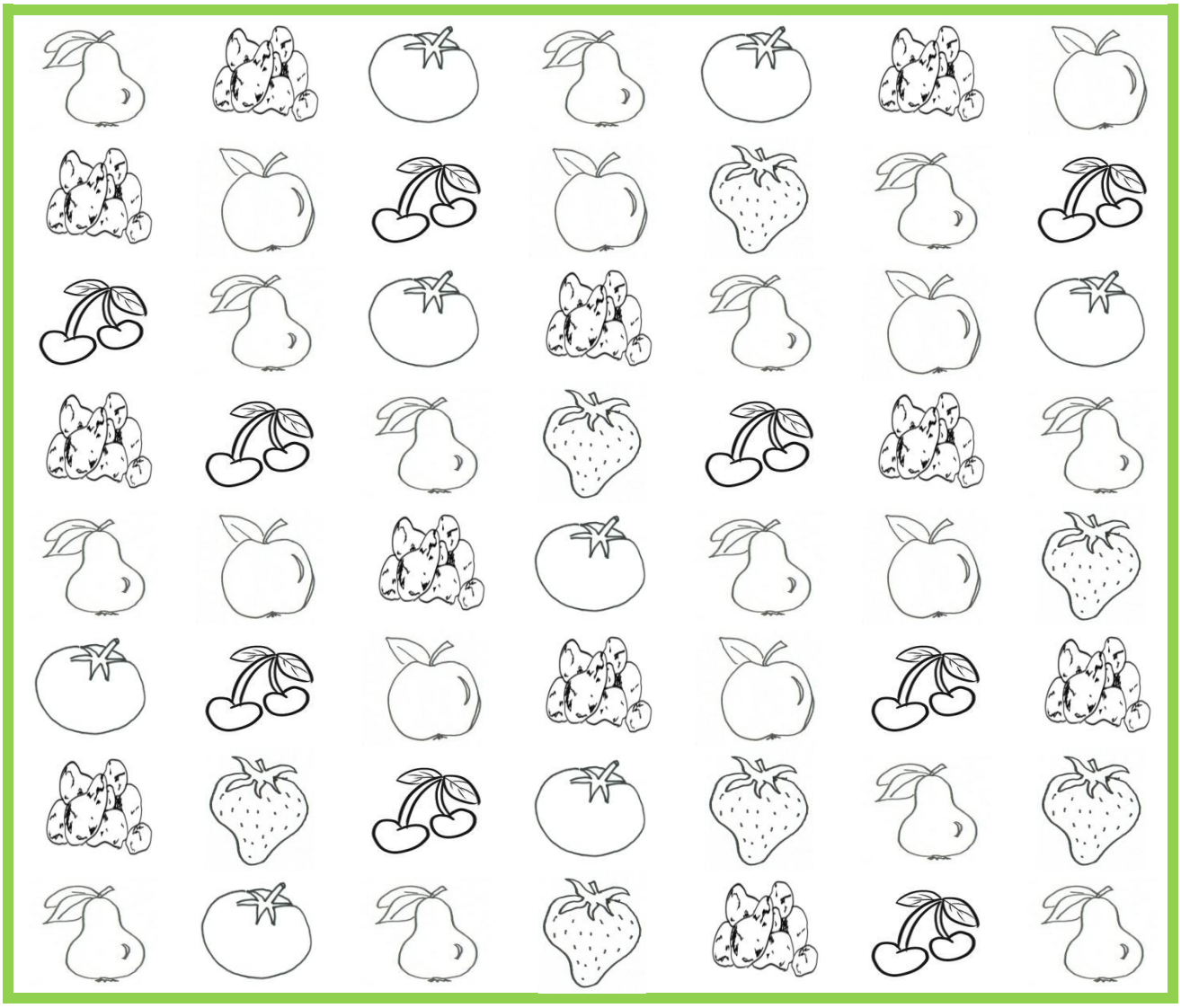

Kan du tælle hvor mange af hver figur?

11	7	9	8	8	13