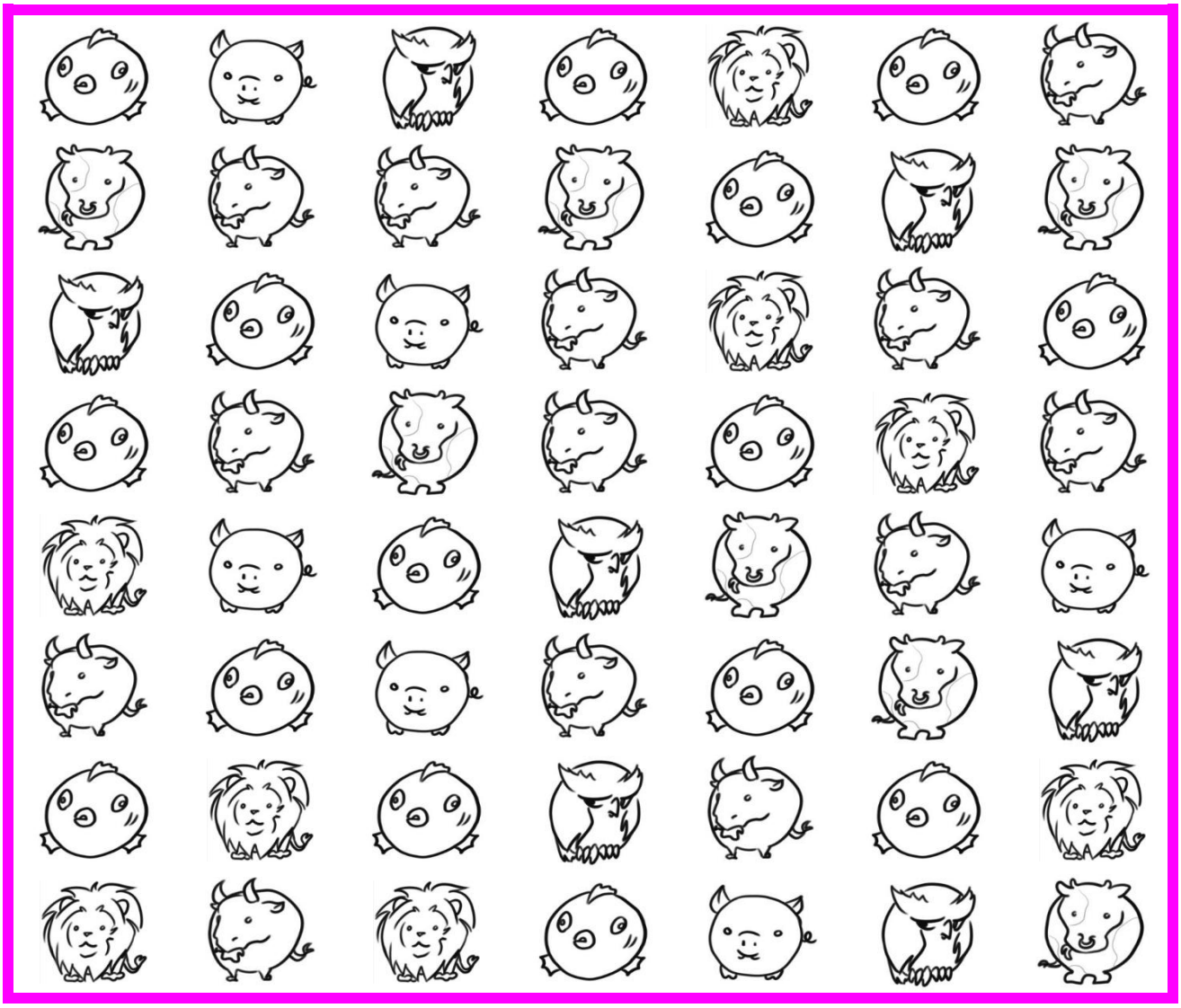

Kan du tælle hvor mange af hver figur?

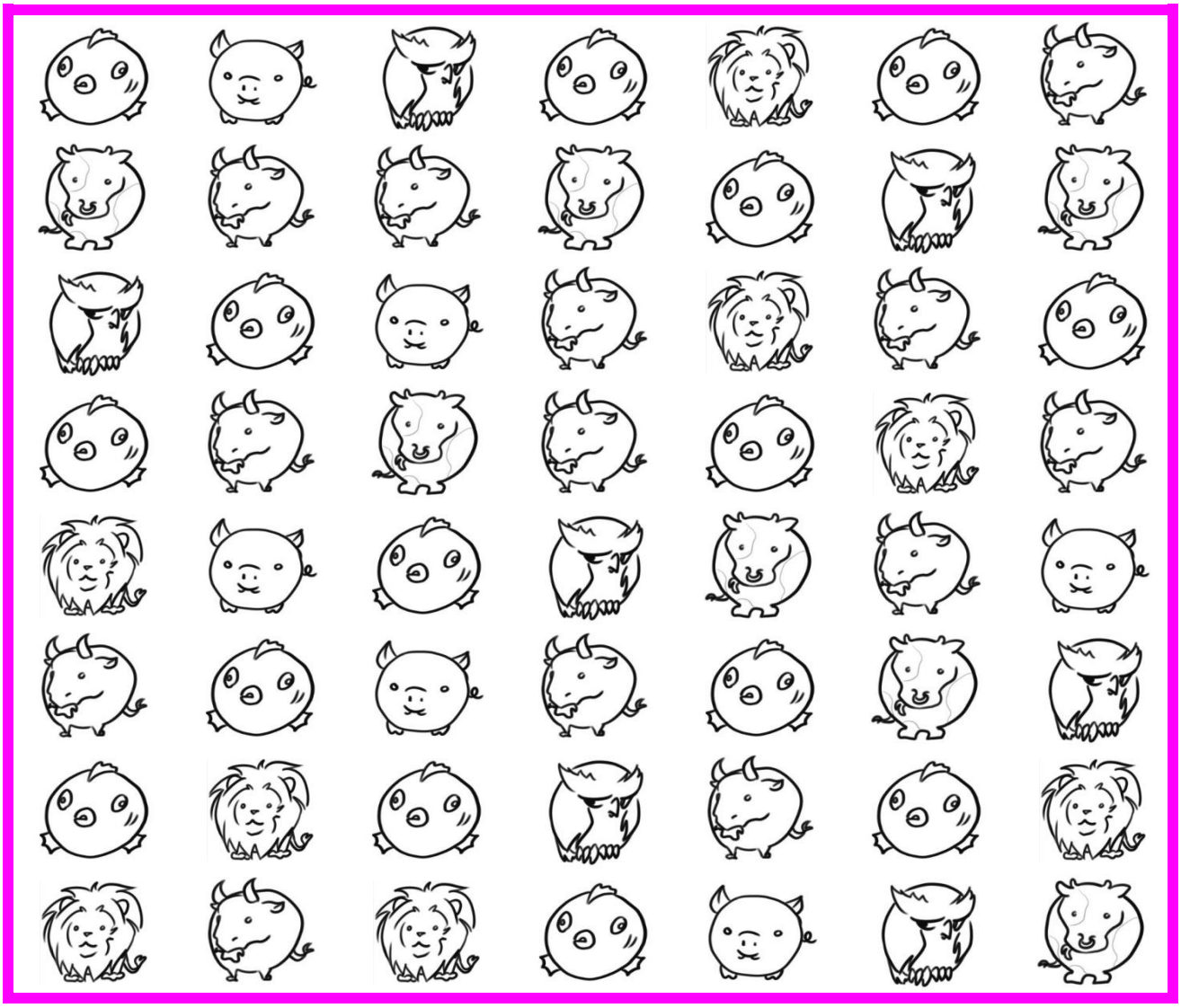

Kan du tælle hvor mange af hver figur?

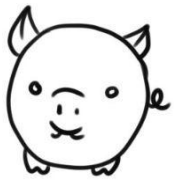	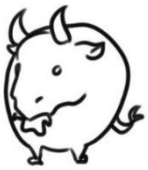	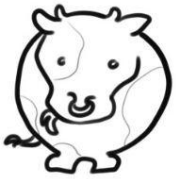	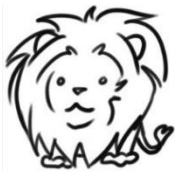	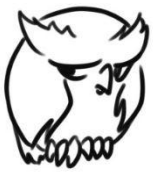	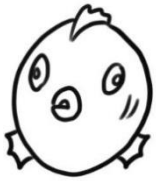
6	13	7	8	7	15