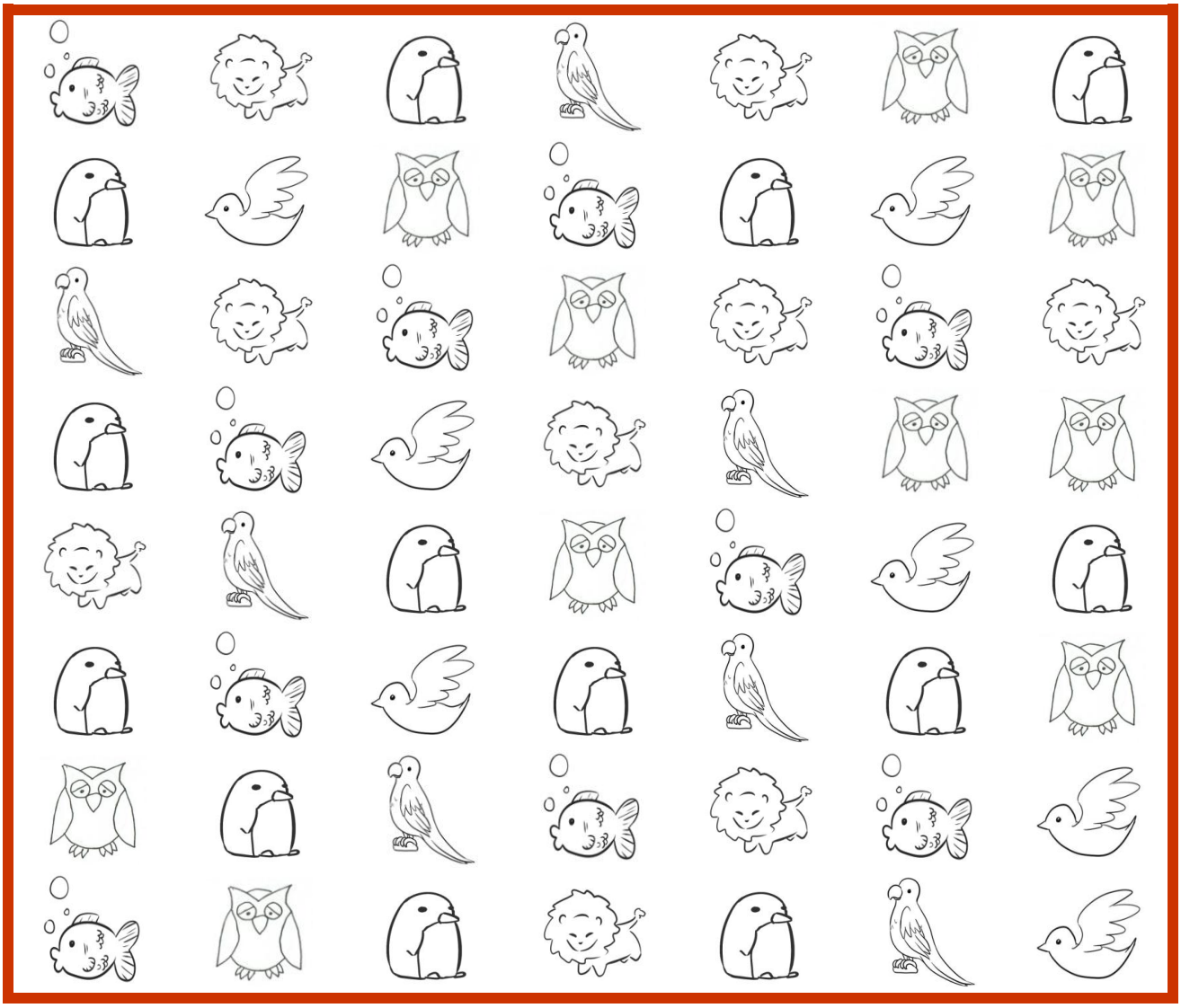

Kan du tælle hvor mange af hver figur?

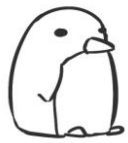	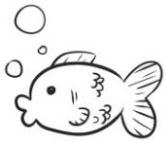	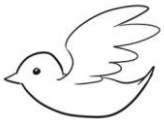	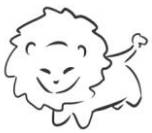	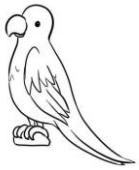	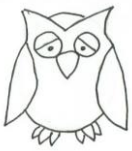

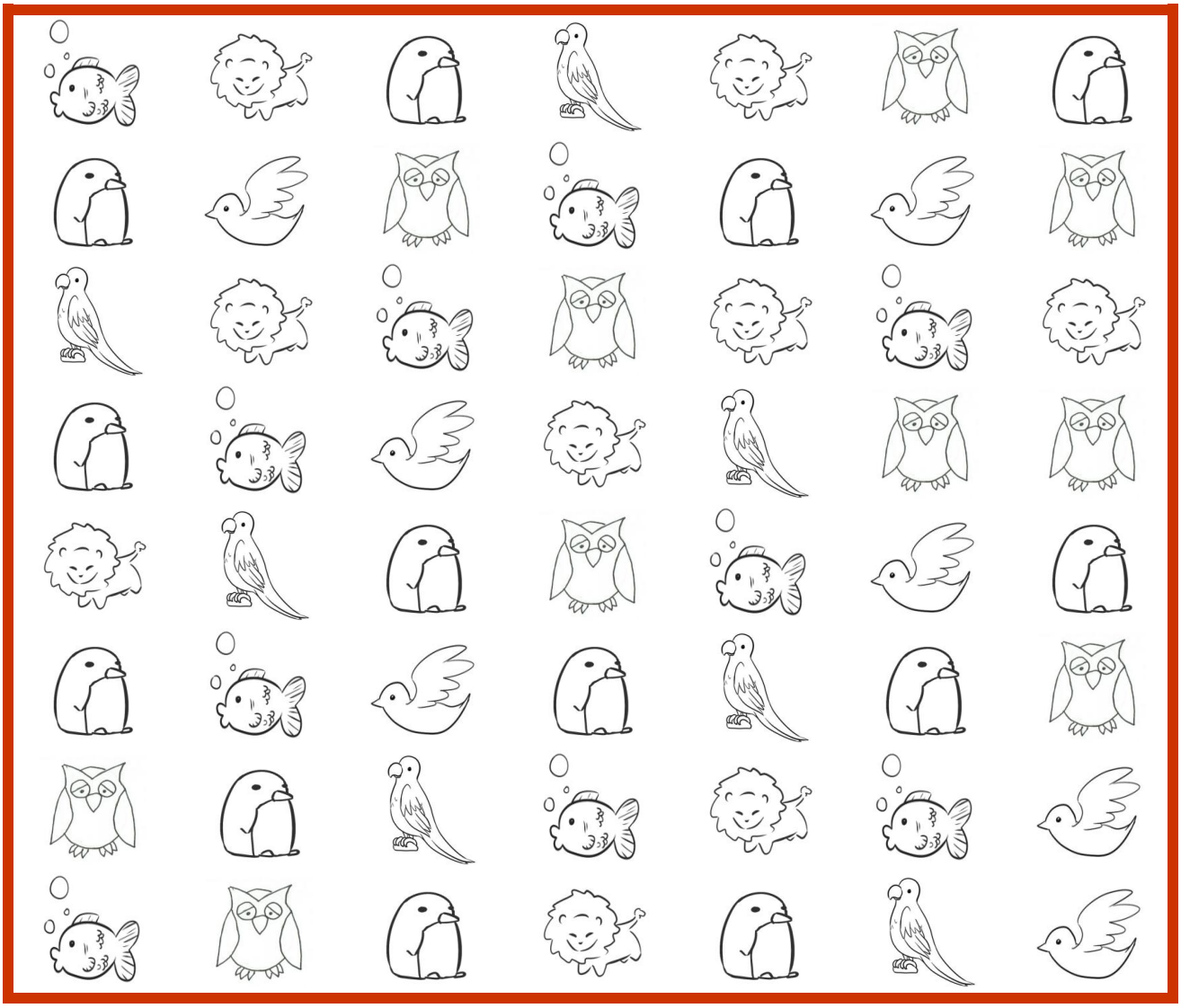

Kan du tælle hvor mange af hver figur?

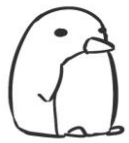	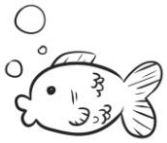	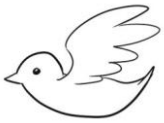	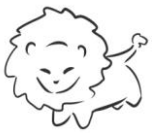	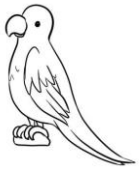	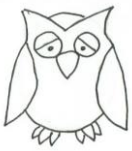
13	10	7	9	8	10